Математика 4-5

Домашнее задание 19

Задание 1 У каждой ли черепахи есть свой домик? Раскрась черепаху тем же цветом, что и домик. Путь черепах к их домикам нарисуй теми же цветами.

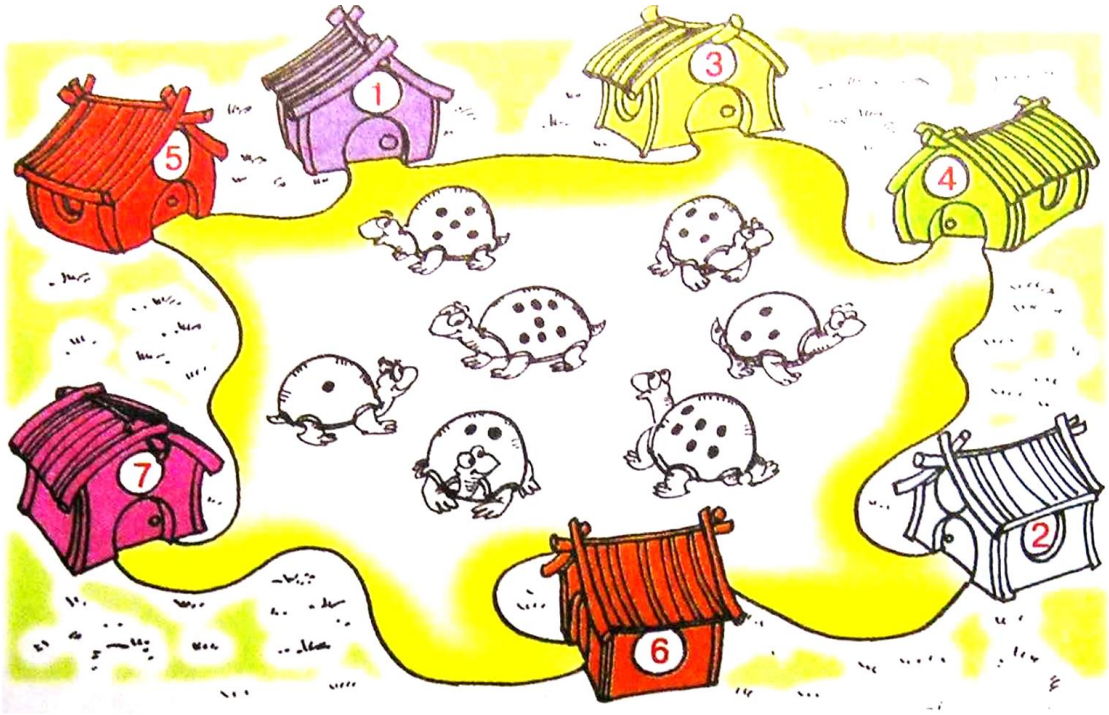

Кто на каждой картинке лишний? Обведи его.

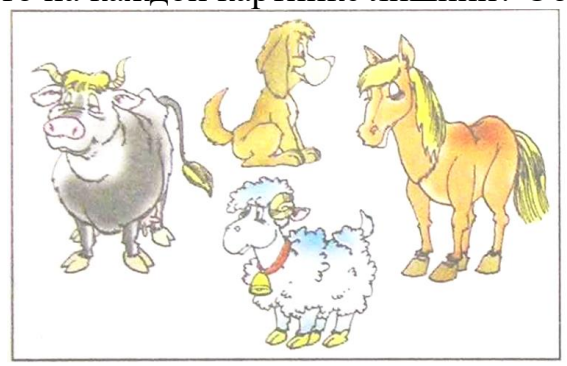

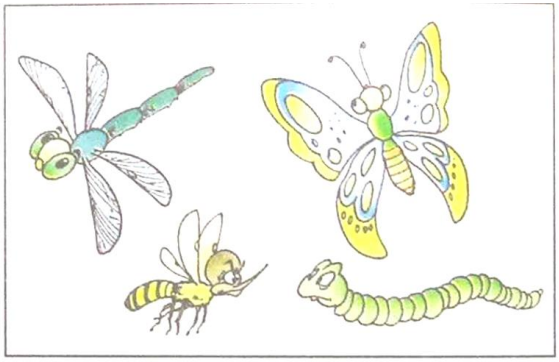

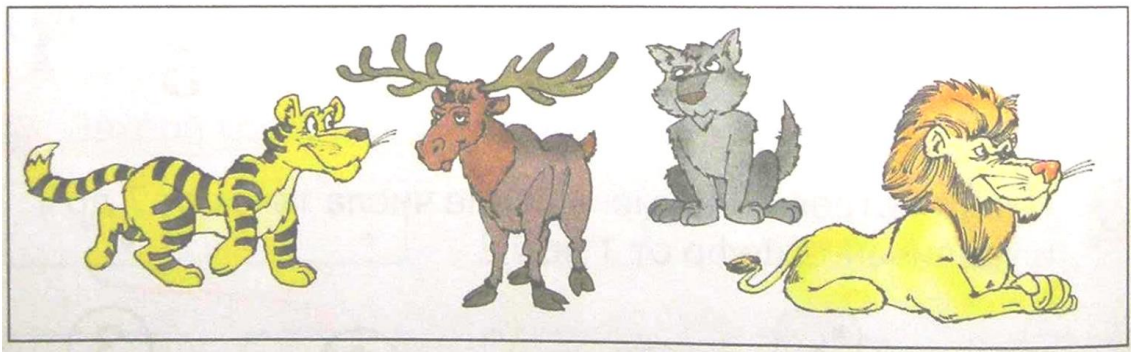

Задание 2
Покажи, как можно по-разному разложить 7 яблок на 2 тарелки.

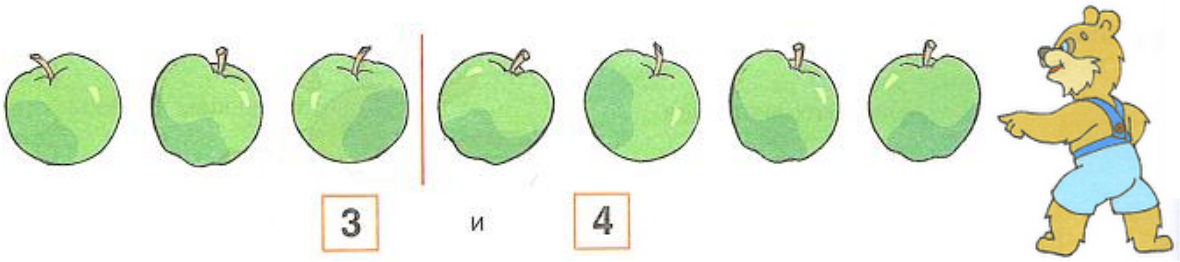

Мишка начал выполнять задание так:

Помоги ему выполнить задание дальше:

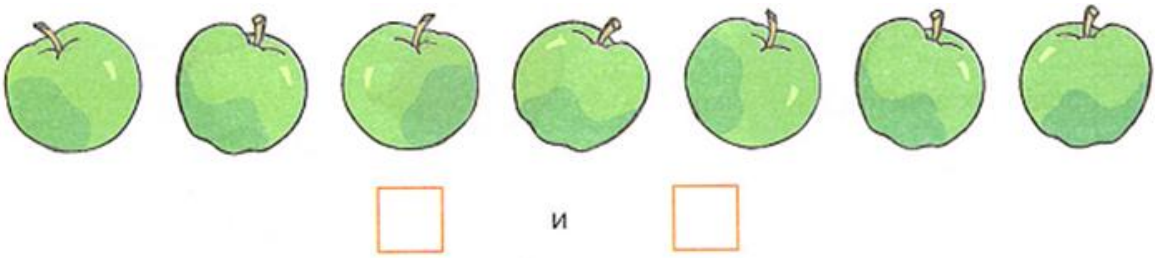

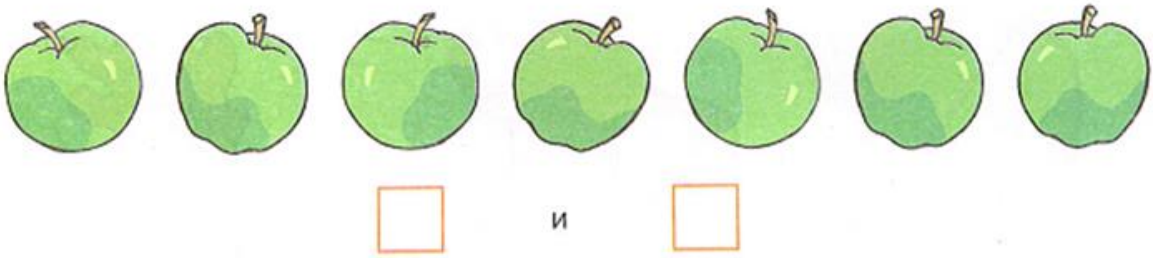

Задание 3

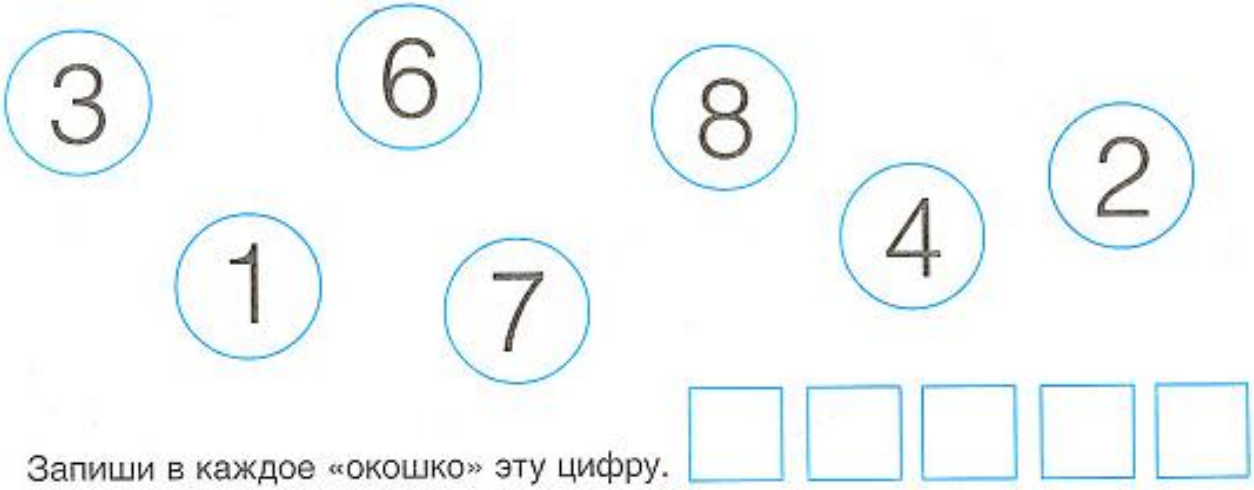

Закрась зелёным цветом кружок с цифрой **7**.

Задание 4

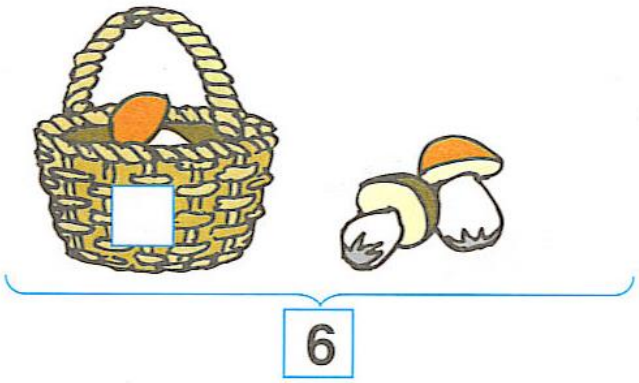

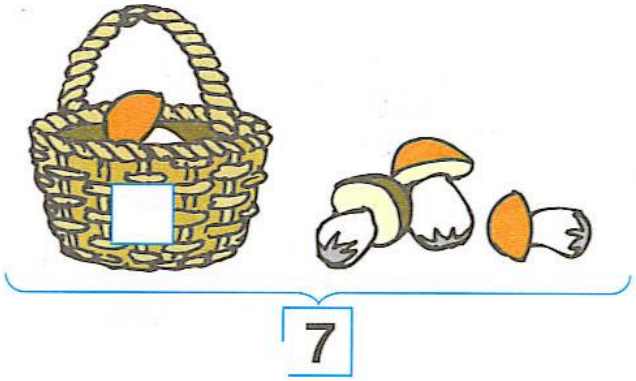

Отгадай и запиши цифрой, в квадритиках на корзинках, число грибов положенных в каждую корзинку.

Узкое - Широкое

Нарисуй большой машинке широкую дорожку. По какой дорожке едет маленькая машинка?

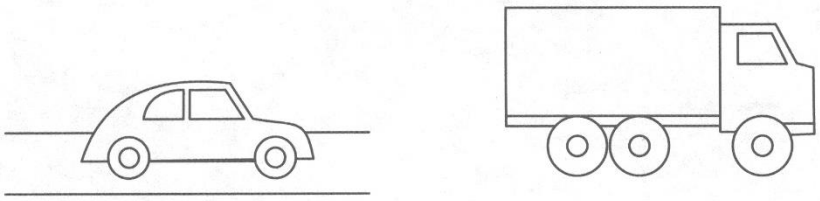

Раскрась узкие листья в зелёный цвет, а широкие - в жёлтый.

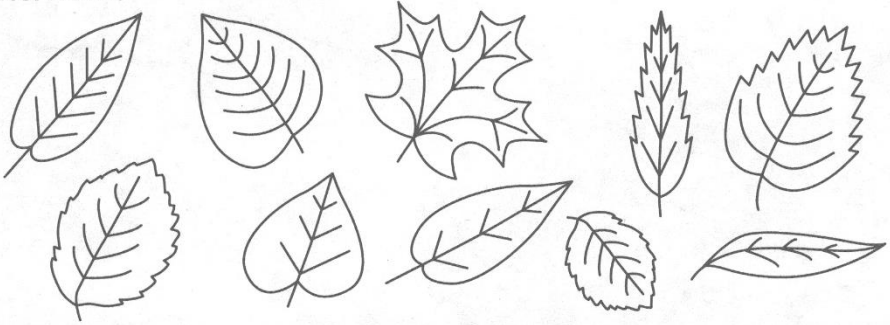

Задание 5

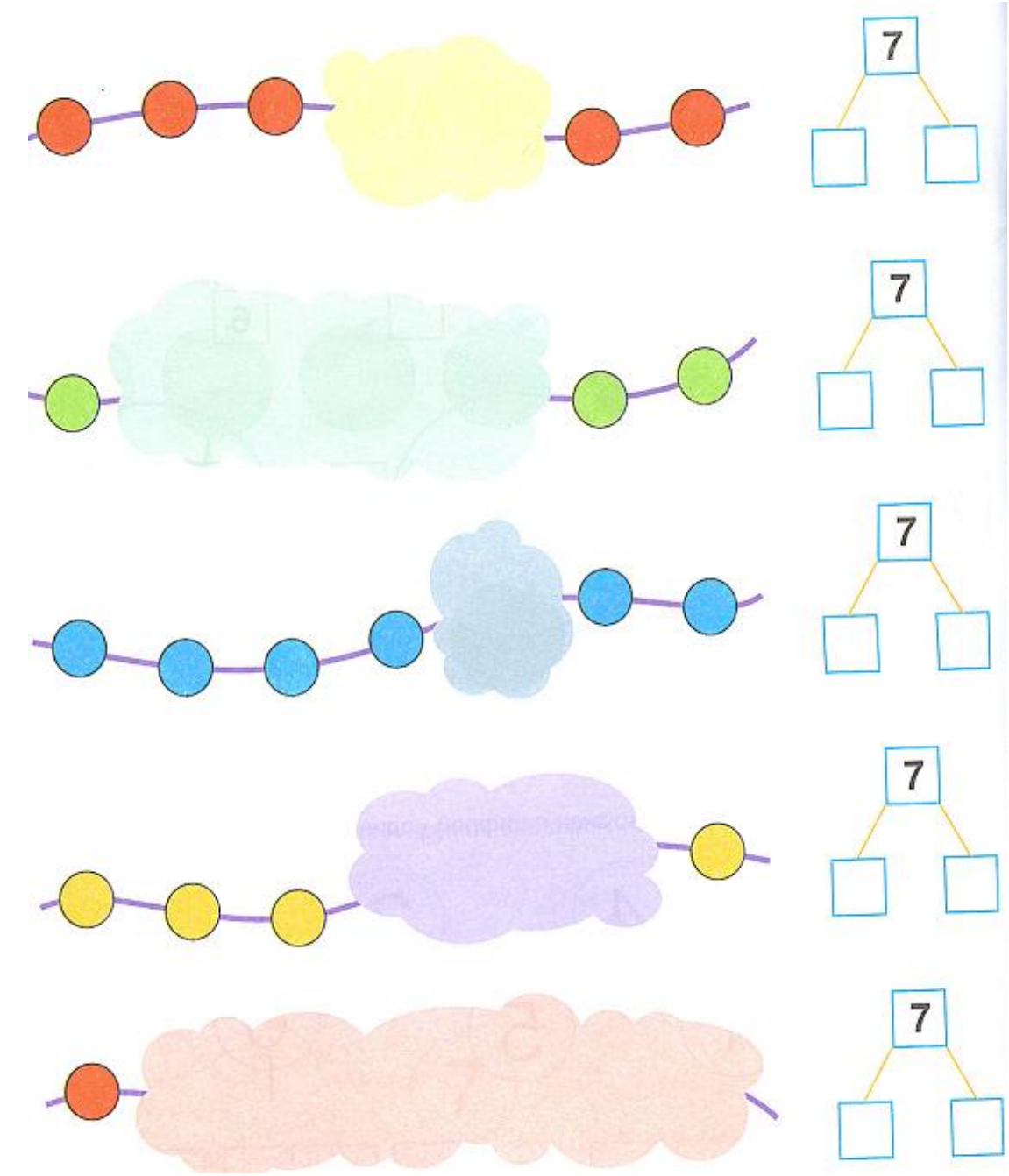

На каждом рисунке 7 бусинок. Запиши цифрами, сколько бусинок ты видишь, а сколько бусинок закрыто.

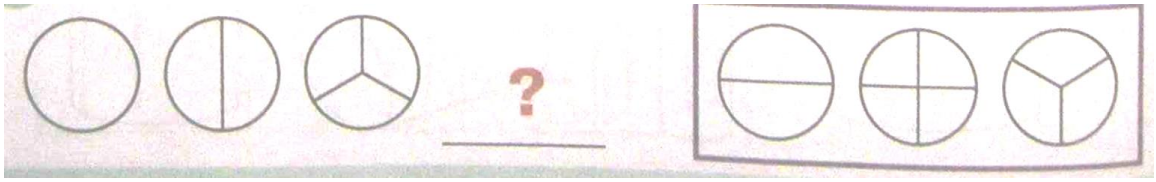

Подбери подходящую фигуру из рамки:

Задание 6

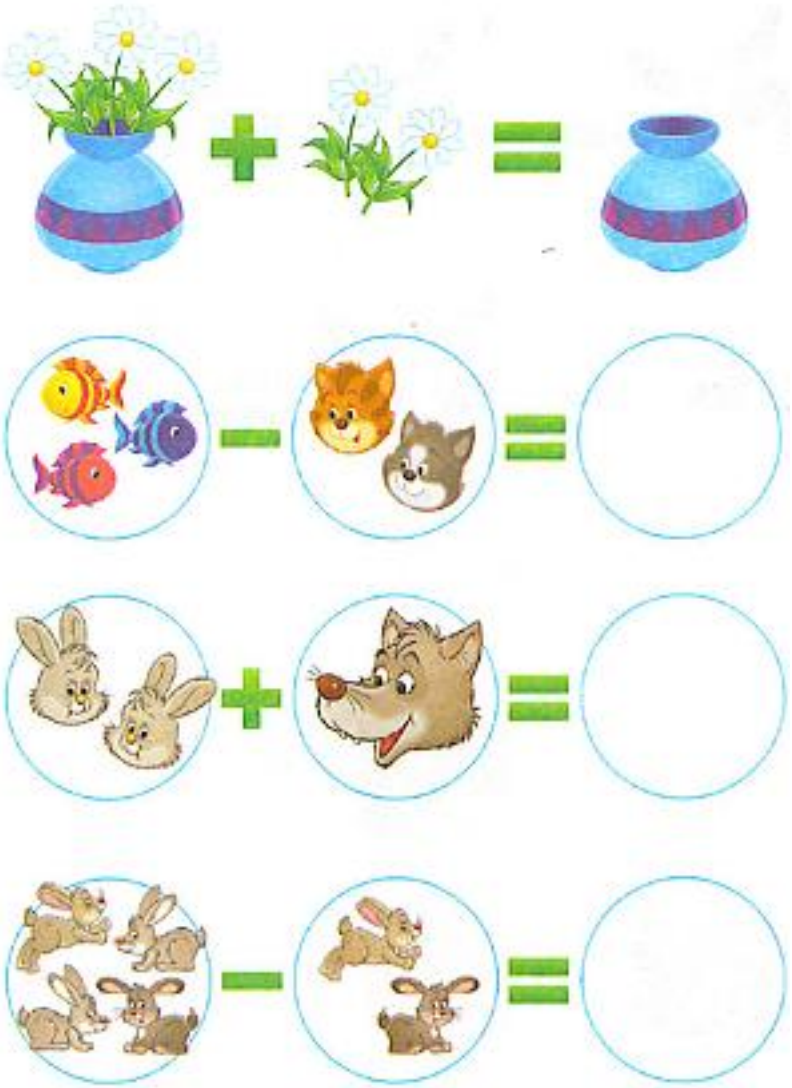

Дай ответы лишь на те задания, которые ты считаешь правильными. Почему некоторые задания решить нельзя?

Задание 7 **Длинное - Короткое**

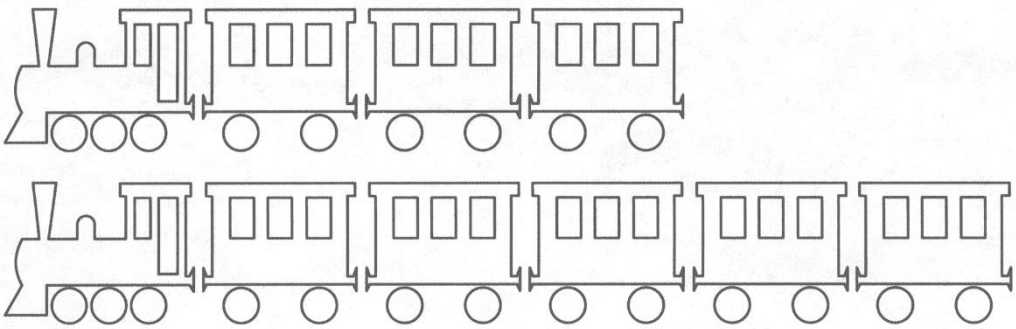

Раскрась вагоны у длинного поезда зелёным цветом, а у короткого - жёлтым.

Задание 8 Нарисуй пропущенную фигуру.

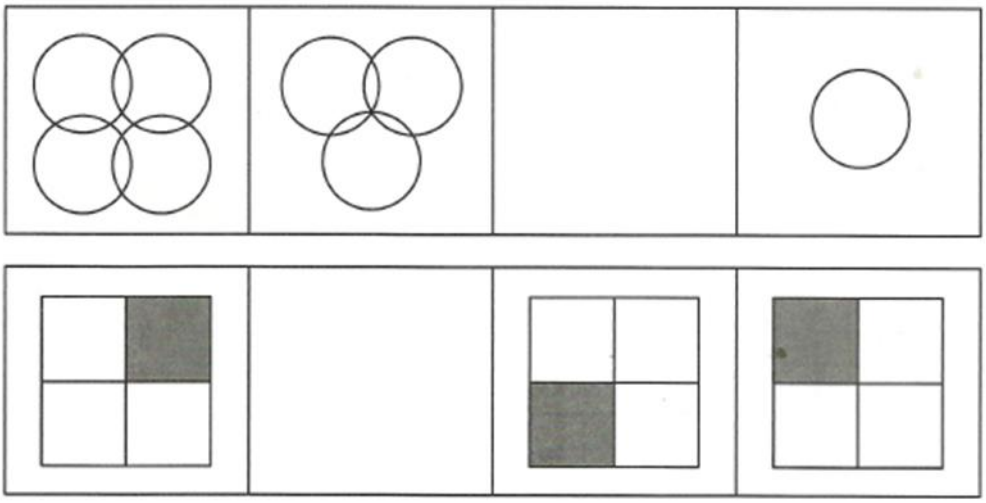

Обведи чебурашек.

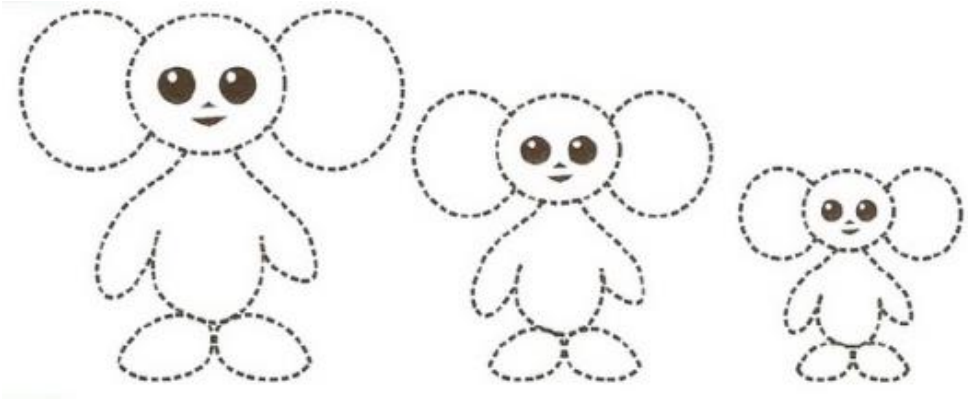

Обведи клетки и продолжи узор.

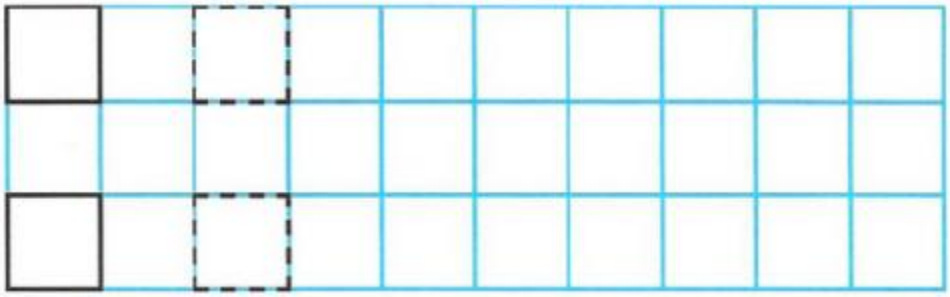

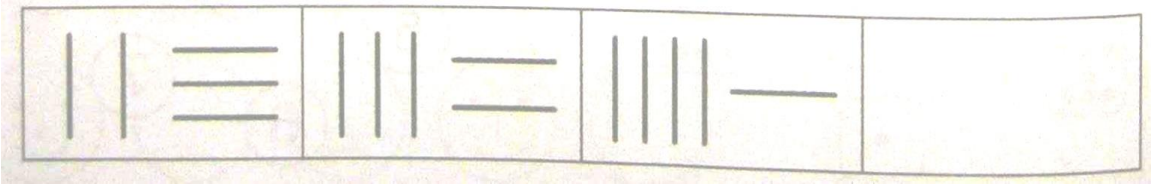

Какая фигура должна стоять в пустой клетке?